Zeichnen Sie ein Sechseck mit folgenden Eigenschaften:

a) genau eine Symmetrieachse
b) nur punktsymmetrisch
c) achsen- und punktsymmetrisch
d) genau drei Symmetrieachsen

Beginnen Sie mit den Symmetrieachsen und sorgen Sie dafür, dass nicht zusätzliche Symmetrien entstehen!

a)

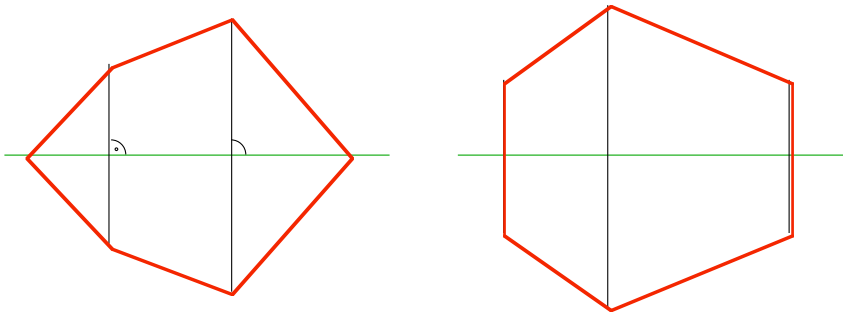

b)

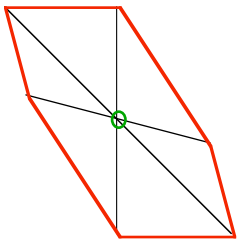

c)

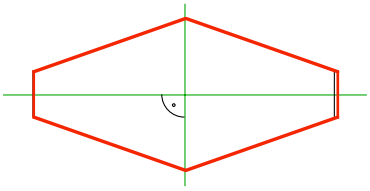

d)

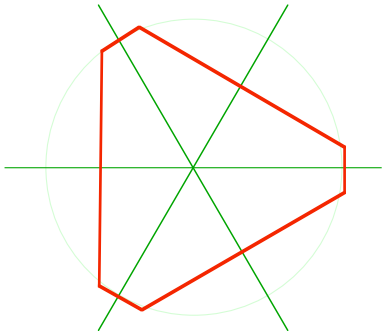

Achsen um 120° drehen;
kurze Seiten gleich lang und senkrecht zur Achse.